Naam: _____

Meetkunde 27C

Eiland: Ruimtelijke figuren
Leerdoel: Tekenen van een 3D-figuur

Liniaal
Potlood

Opgave 1

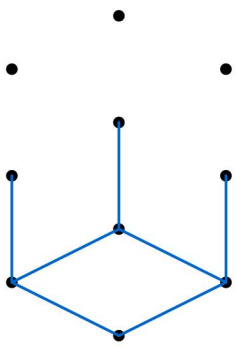

Maak deze kubus af.

Opgave 2

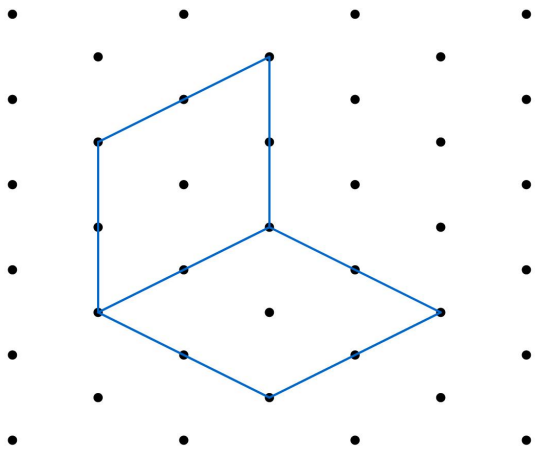

Maak deze kubus af.

Opgave 3

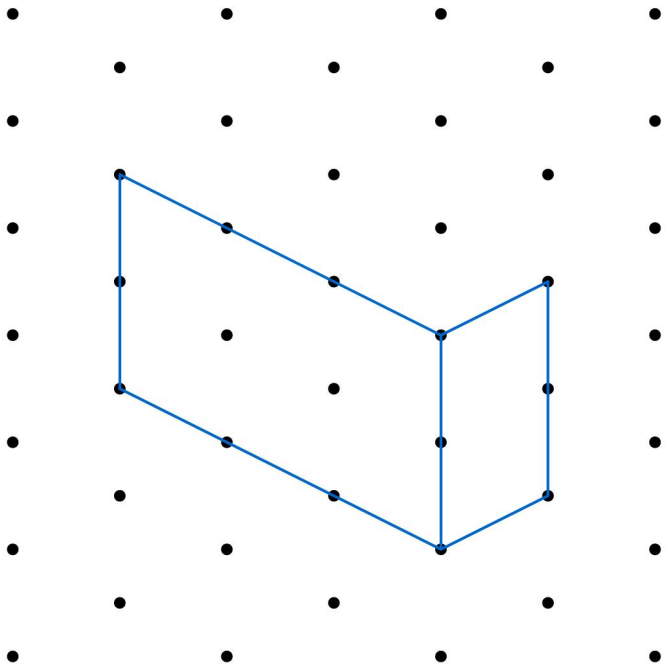

Maak deze balk af.

Opgave 4

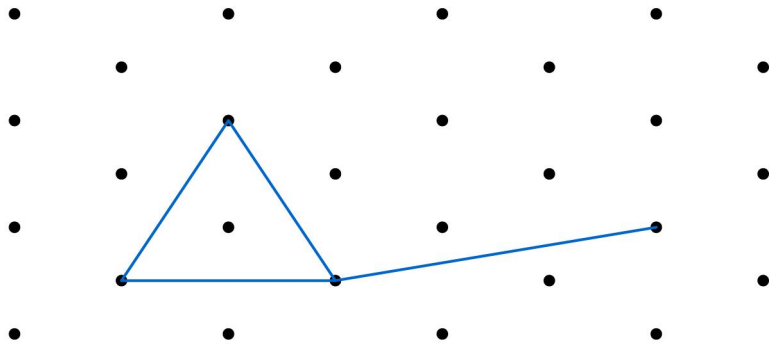

Maak de prisma af.

Opgave 5

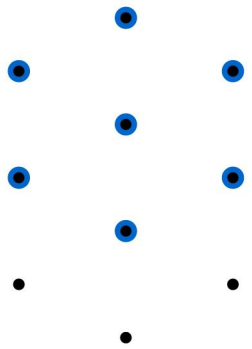

Teken een kubus.

De hoekpunten zijn al aangegeven.

Opgave 6

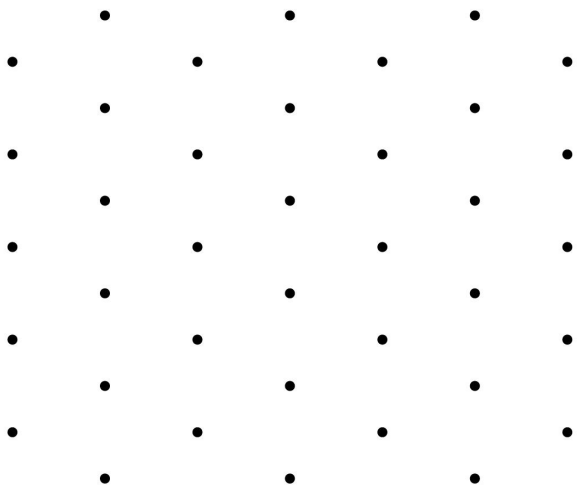

Teken een piramide.