Naam: _____

Procenten, Breuken & Verhoudingen 1B

Eiland: Kennismaken met breuken
Doel: Verdelen van een figuur in gelijke delen

Liniaal
Potlood

Opgave 1

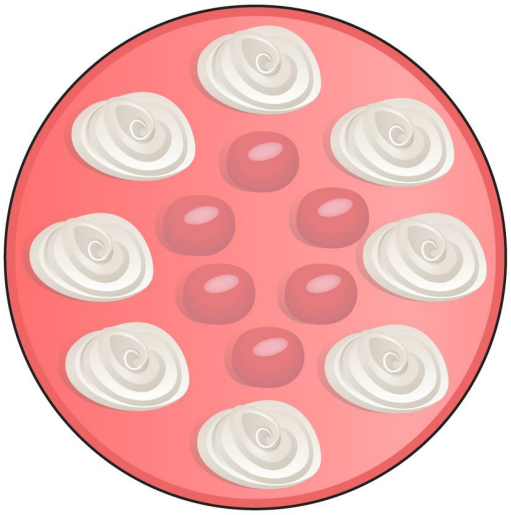

Verdeel de taart in 2 gelijke stukken.

Opgave 2

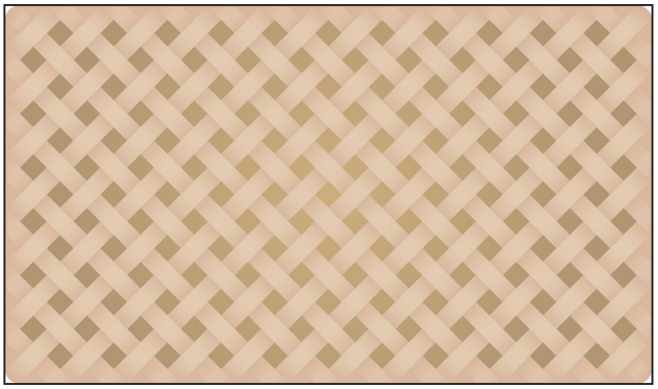

Verdeel de taart in 6 gelijke stukken.

Opgave 3

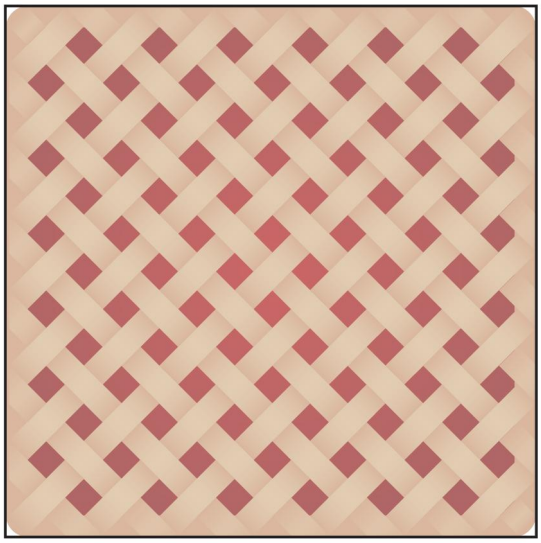

Verdeel de taart in 8 gelijke stukken.

Opgave 4

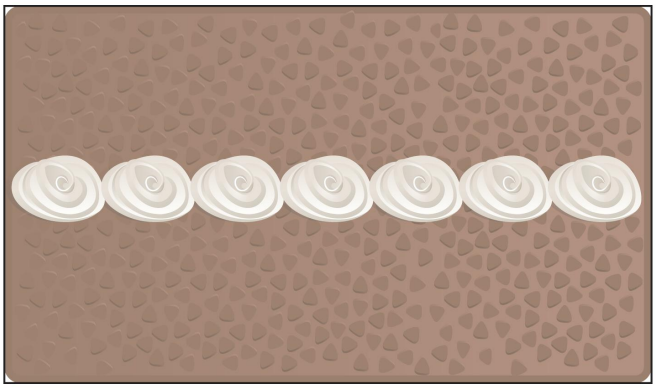

Verdeel de taart in 5 gelijke stukken.

Naam: _____

Opgave 5

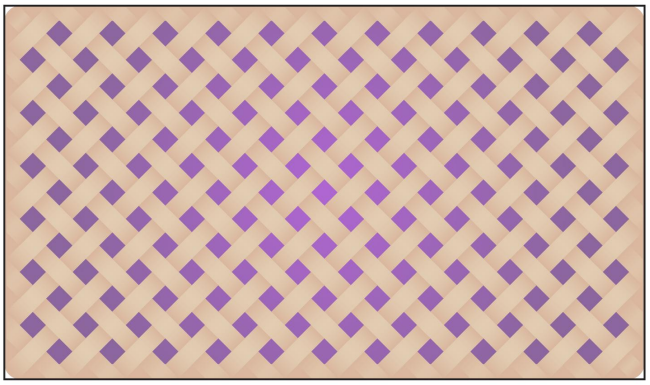

Verdeel de taart in 10 gelijke stukken.

Opgave 6

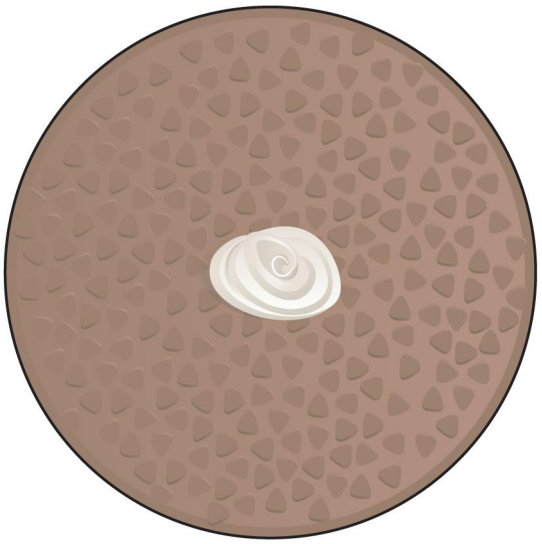

Verdeel de taart in 5 gelijke stukken.

Opgave 7

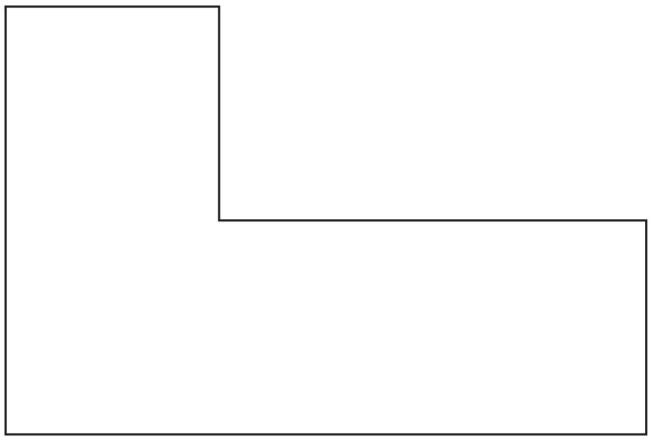

Verdeel het figuur in 4 gelijke stukken.

Opgave 8

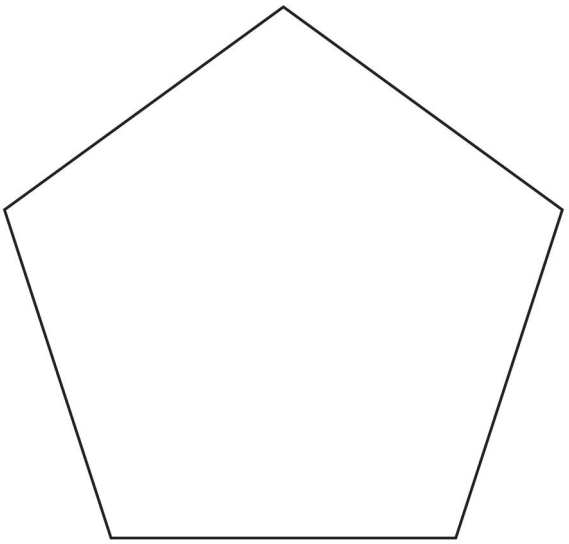

Verdeel de vijfhoek in 5 gelijke stukken.