Naam: _____

Meten 5C

Liniaal

Potlood

Eiland: Meten met meetinstrument
Doel: Meten van lengte van lijnen met een meetinstrument in millimeter

Opgave 1

Hoeveel millimeter is de lijn? _____ *mm*

Opgave 2

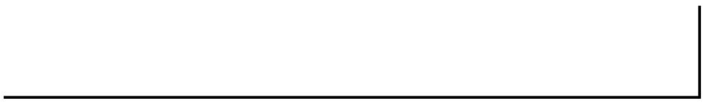

Hoeveel centimeter en millimeter is de lijn? _____ *cm en* _____ *mm*

Opgave 3

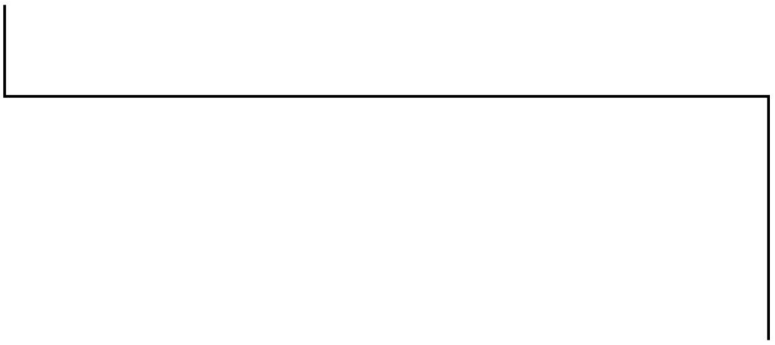

Hoeveel millimeter is de lijn? _____ *mm*

Opgave 4

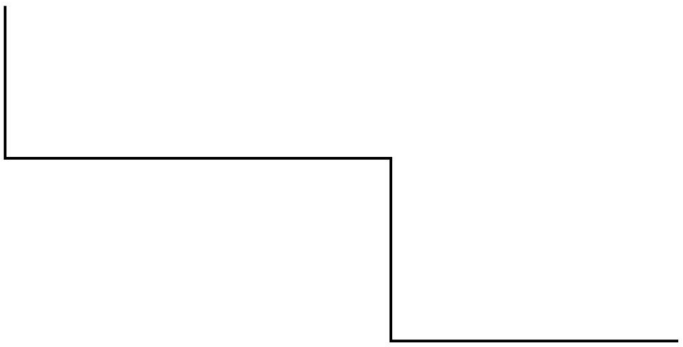

Hoeveel centimeter en millimeter is de lijn? _____ *cm en* _____ *mm*

Opgave 5

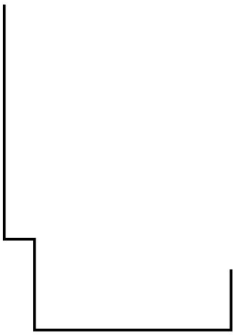

Hoeveel millimeter is de lijn? _____ *mm*

Opgave 6

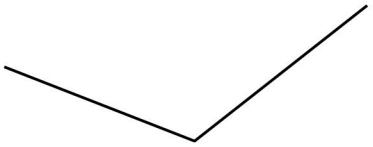

Hoeveel centimeter en millimeter is de lijn? _____ *cm en* _____ *mm*

Opgave 7

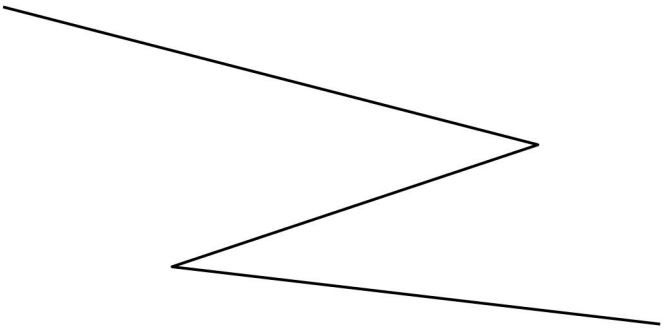

Hoeveel millimeter is de lijn? _____ *mm*

Naam: _____

Opgave 8

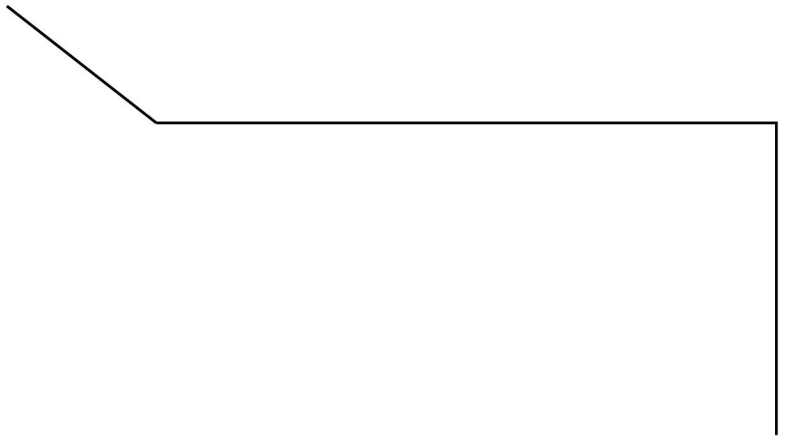

Hoeveel centimeter en millimeter is de lijn? _____ *cm* *en* _____ *mm*

Opgave 9

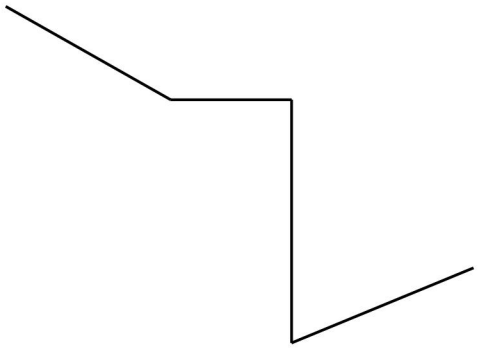

Hoeveel millimeter is de lijn? _____ *mm*

Opgave 10

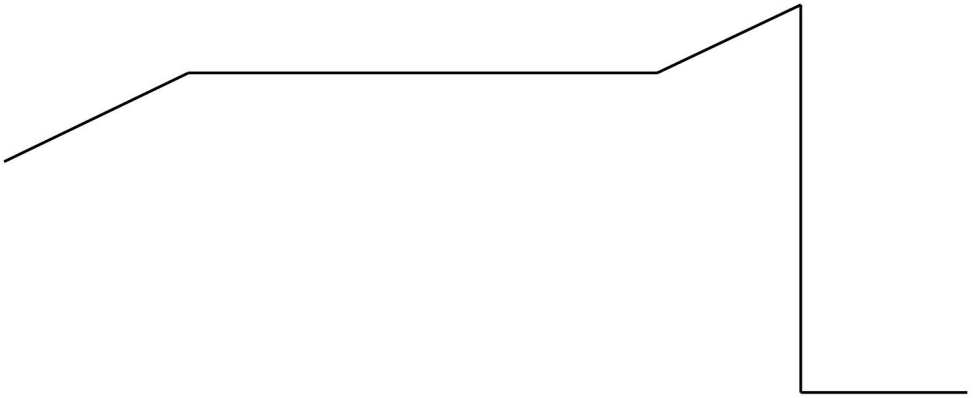

Hoeveel millimeter is de lijn? _____ *mm*
Hoeveel centimeter is dat? _____ *cm*