Naam: _____

Getalbegrip 8C

Potlood

Eiland: Tellen van hoeveelheden
Doel: Tellen van ongestructureerde hoeveelheden t/m 100

Opgave 1

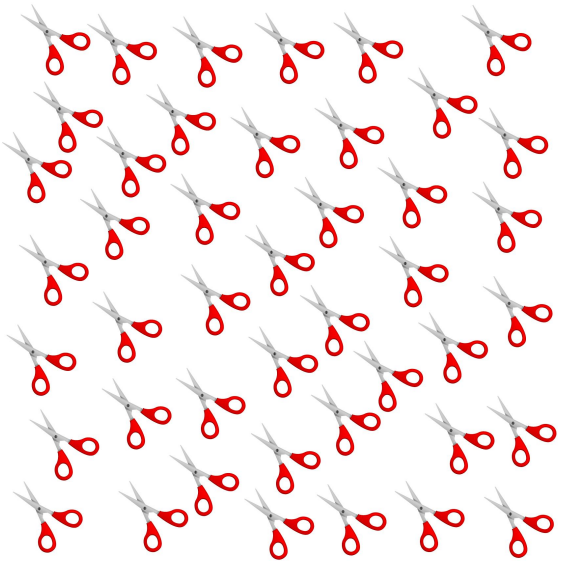

Hoeveel scharen tel je?

_____ scharen

Opgave 2

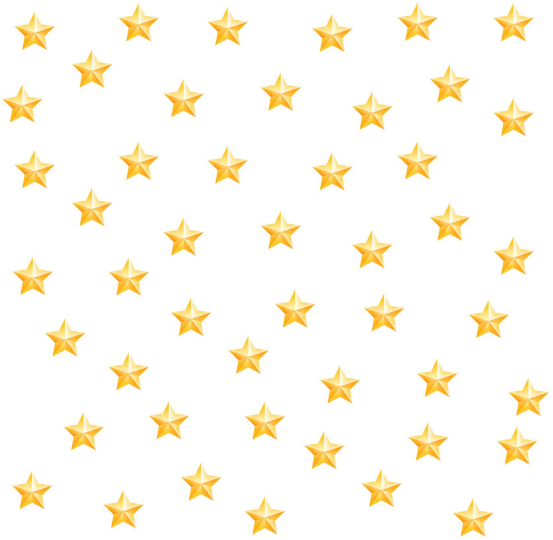

Hoeveel sterren tel je?

_____ sterren

Opgave 3

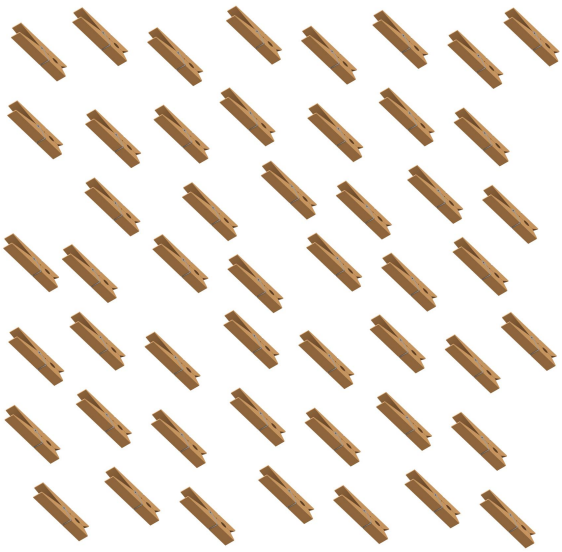

Hoeveel wasknijpers tel je?

_____ wasknijpers

Opgave 4

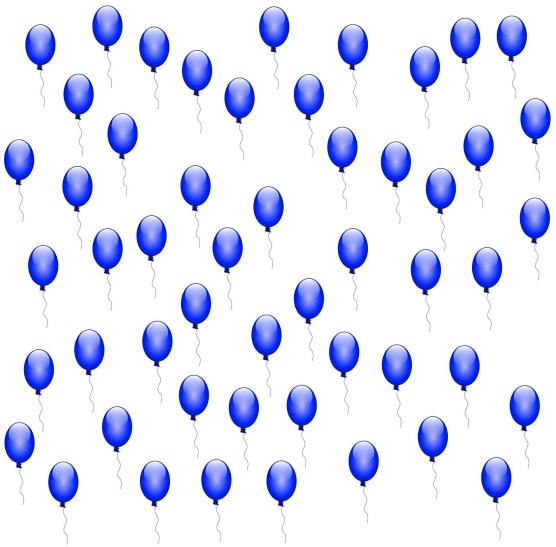

Hoeveel ballonnen tel je?

_____ ballonnen

Naam: _____

Opgave 5

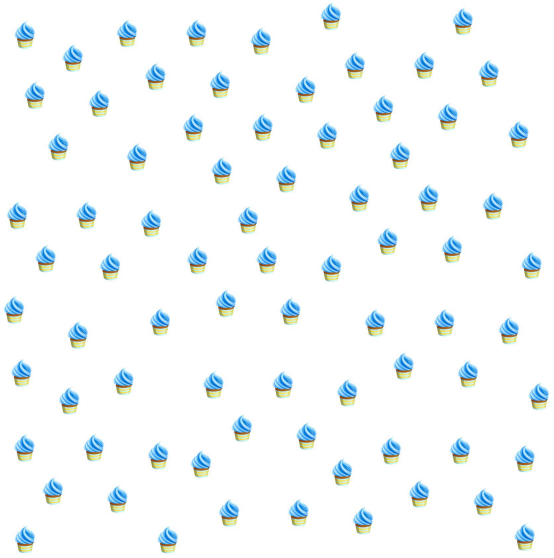

Hoeveel cupcakes tel je?

_____ cupcakes

Opgave 6

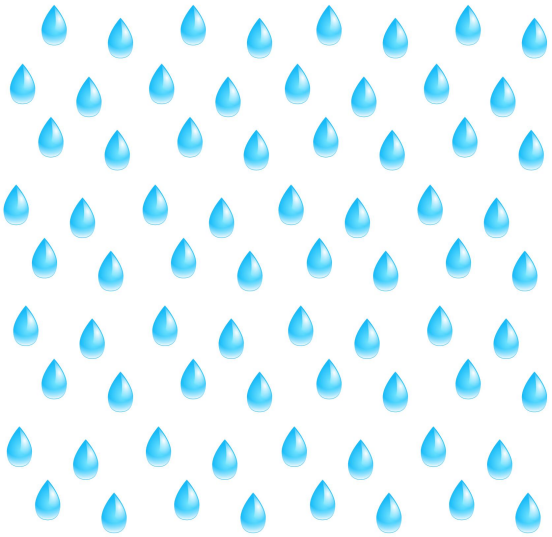

Hoeveel druppels tel je?

_____ druppels

Opgave 7

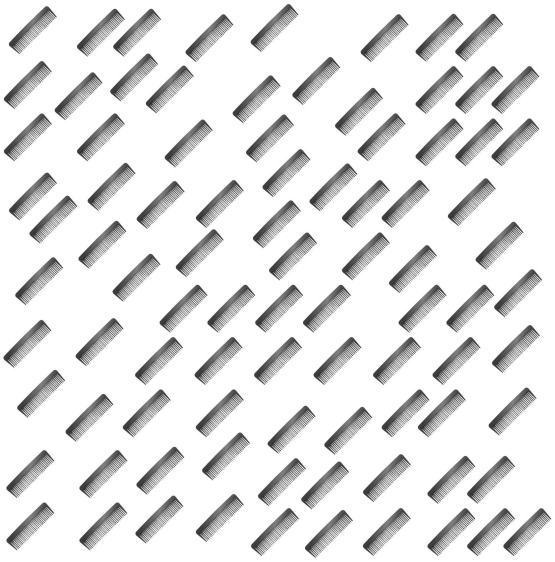

Hoeveel kammen tel je?

_____ kammen

Opgave 8

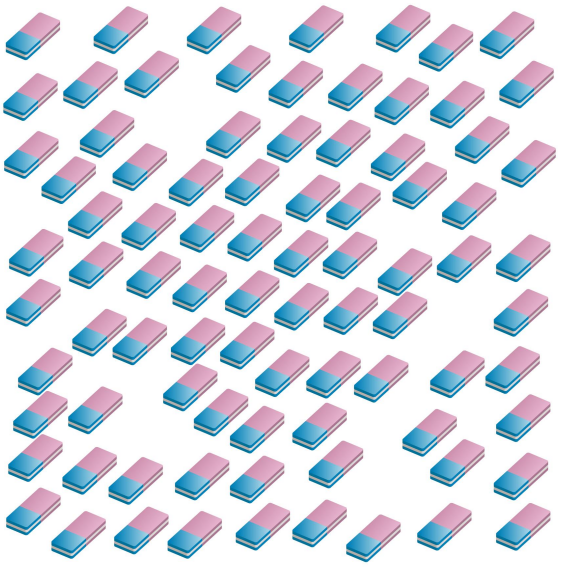

Hoeveel gummen tel je?

_____ gummen